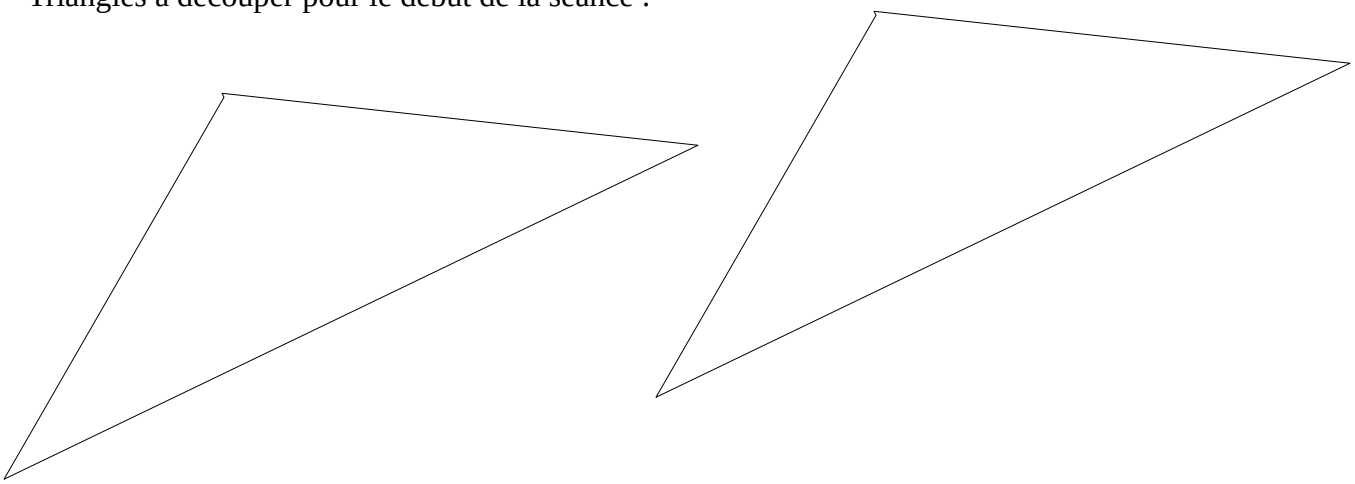

Triangles à découper pour le début de la séance :

exercices du livre pour la partie 2 (exercices guidés)

2

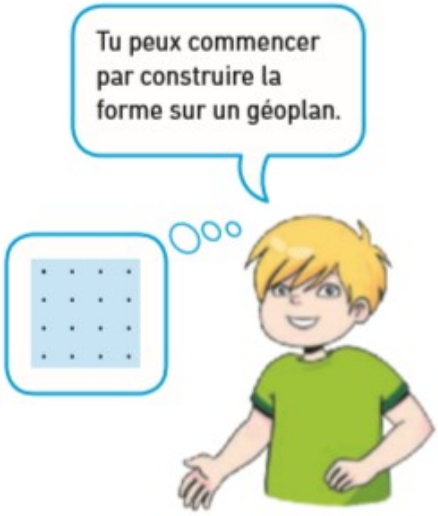

Dessine un quadrilatère ABCD qui correspond à la description ci-dessous :
J'ai un angle droit.
Je n'ai pas de côtés parallèles.

a) À main levée.

b) Avec ta règle, sur ce quadrillage.

c) Avec ta règle et ton équerre.

3

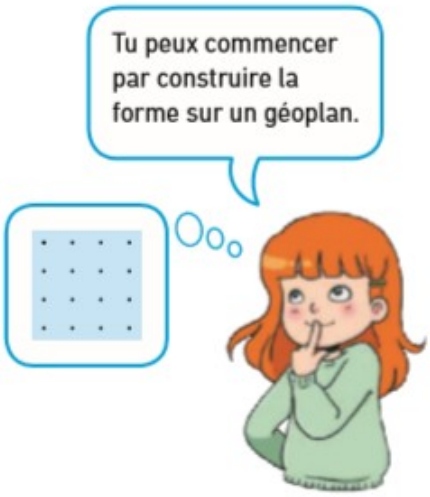

Dessine un quadrilatère correspondant à cette description :
J'ai deux côtés de même longueur, mais pas plus de deux.

a) À main levée.

b) Avec ta règle, sur ce quadrillage.

c) Avec ta règle graduée.

4

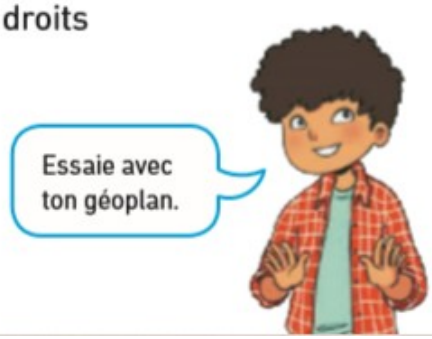

Peux-tu construire un quadrilatère qui a trois angles droits mais pas plus que trois ?
Explique ta réponse.